Il faut être le plus complet possible et utiliser le vocabulaire adéquat.

1 :

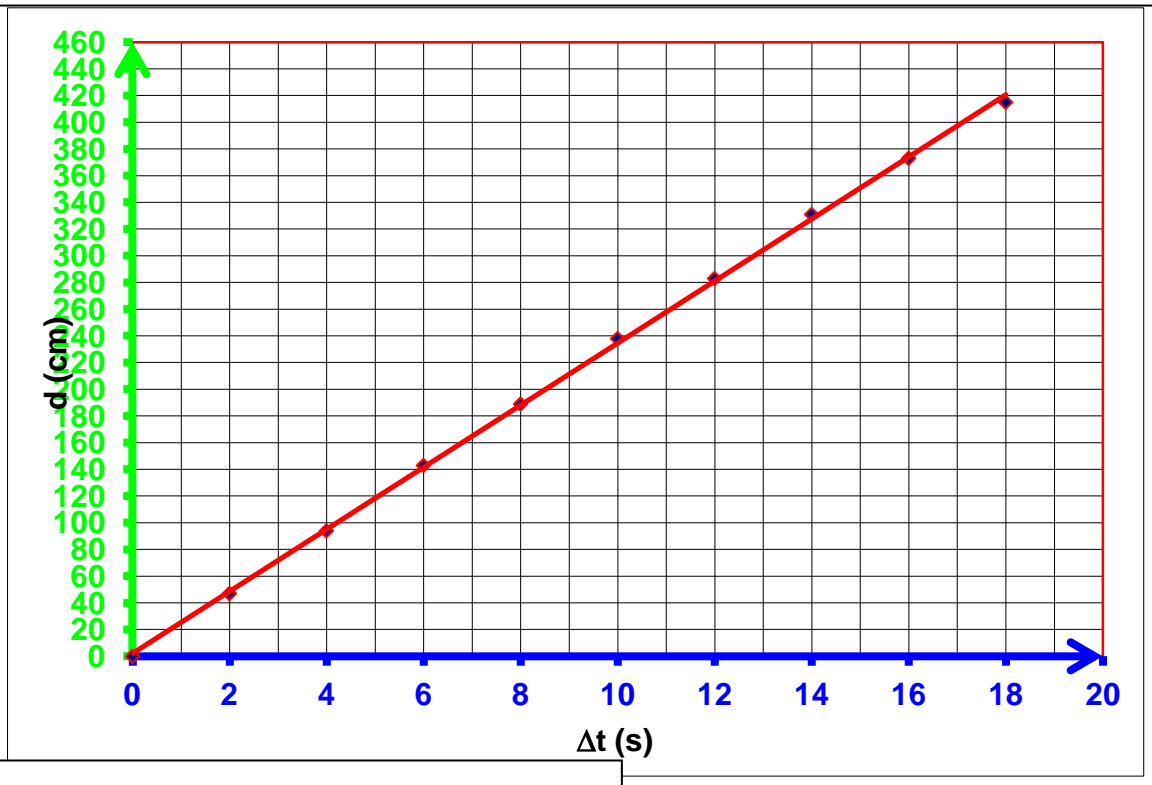

Une activité en classe

Voici le graphique illustrant les manipulations des élèves de pratique de laboratoire :

.....

Echelle : Axe horizontal : .....

Axe vertical : .....

a) Recherche le titre du graphique. (Note-le au dessus du graphique).

b) Recherche l'échelle .

c) **Détermine** la relation, si elle existe, entre les deux grandeurs.

Justifie le plus complètement possible.

✎ .....

✎ .....

✎ .....

✎ .....

d) **Calcule** le temps mis par cette voiture pour parcourir 2,5 m.

✎ .....

✎ .....

✎ .....

e) **Calcule** le déplacement de cette voiture après 1h.

✎ .....

✎ .....

✎ .....